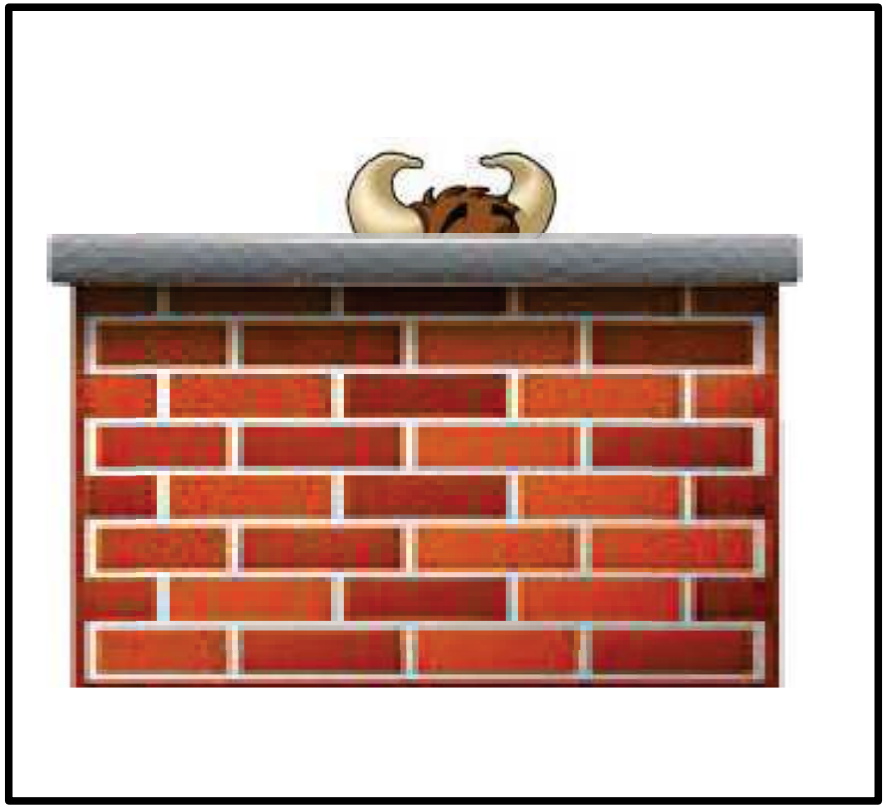

Combien y a-t-il de taureaux cachés derrière le mur ?

Déduire une quantité à partir d'un élément donné.

Logique.

C.1

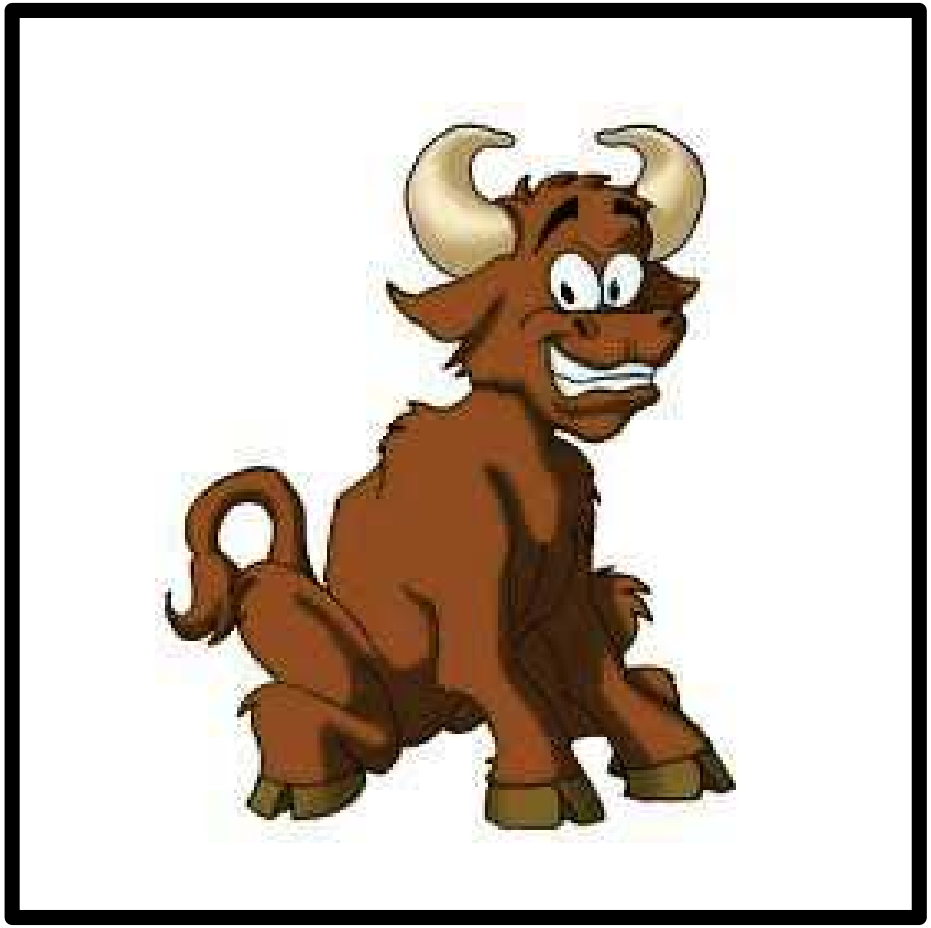

Il y a 1 taureau.

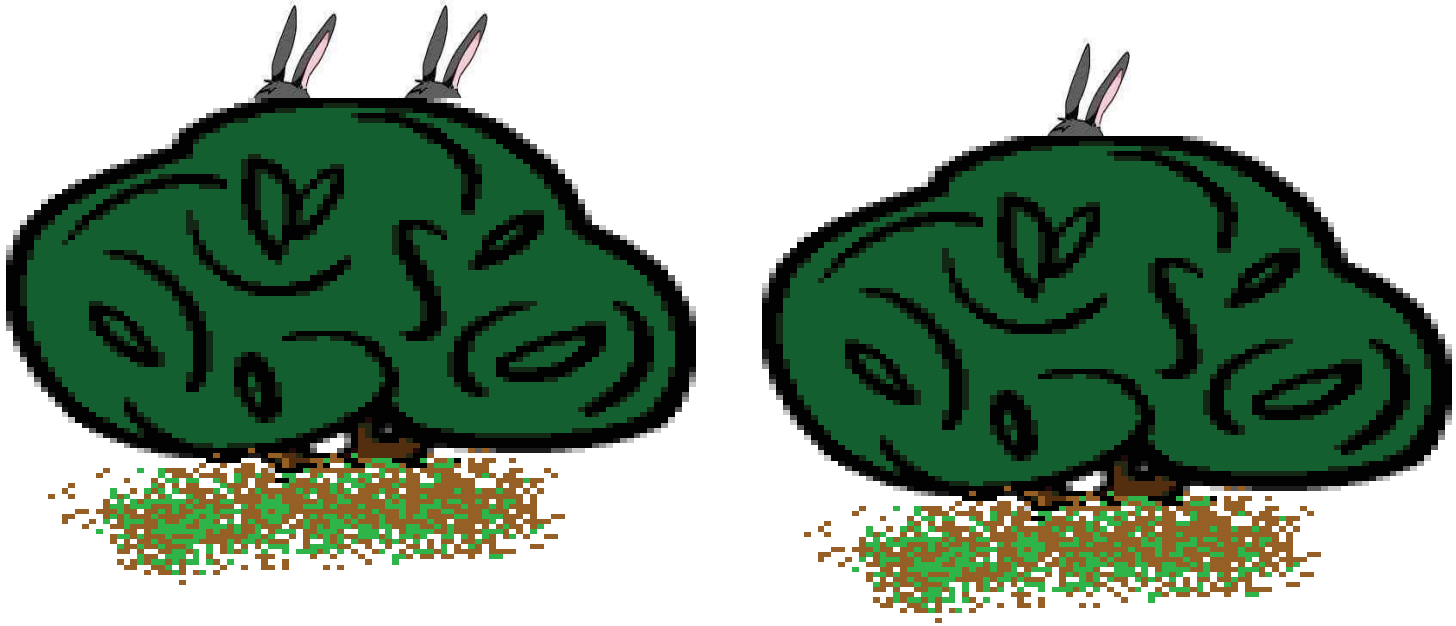

Combien de lapins se cachent derrière la haie ?

Déduire une quantité à partir d'un élément donné.

Logique.

C.1

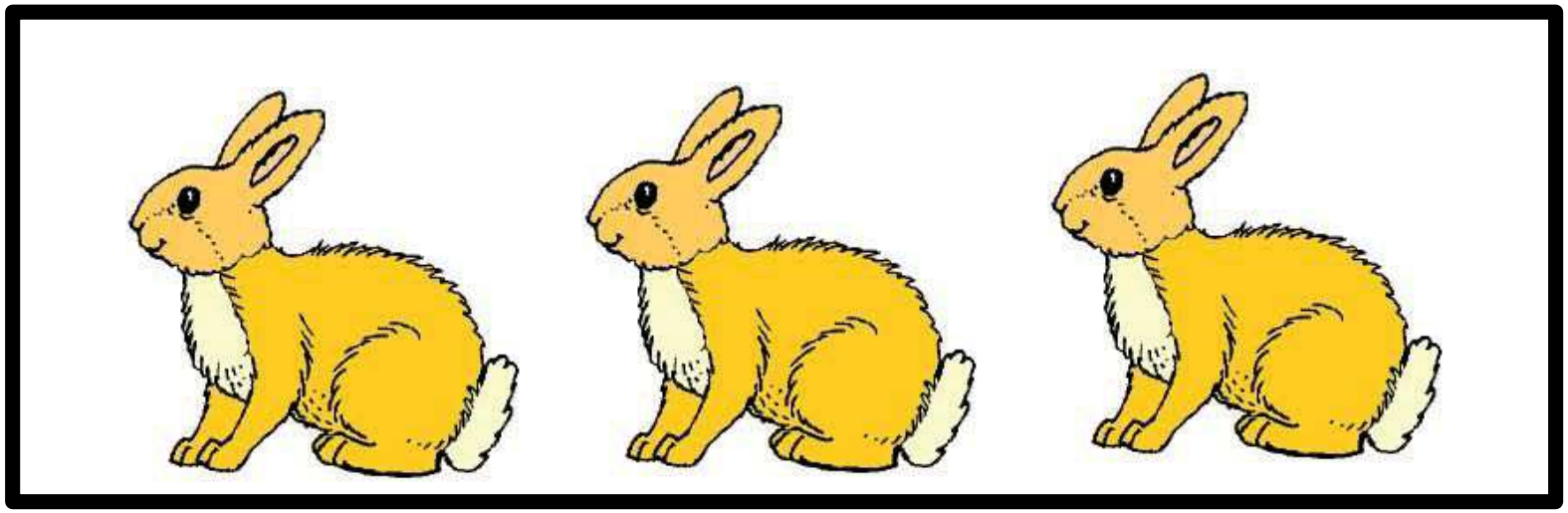

Il y a 3 lapins.

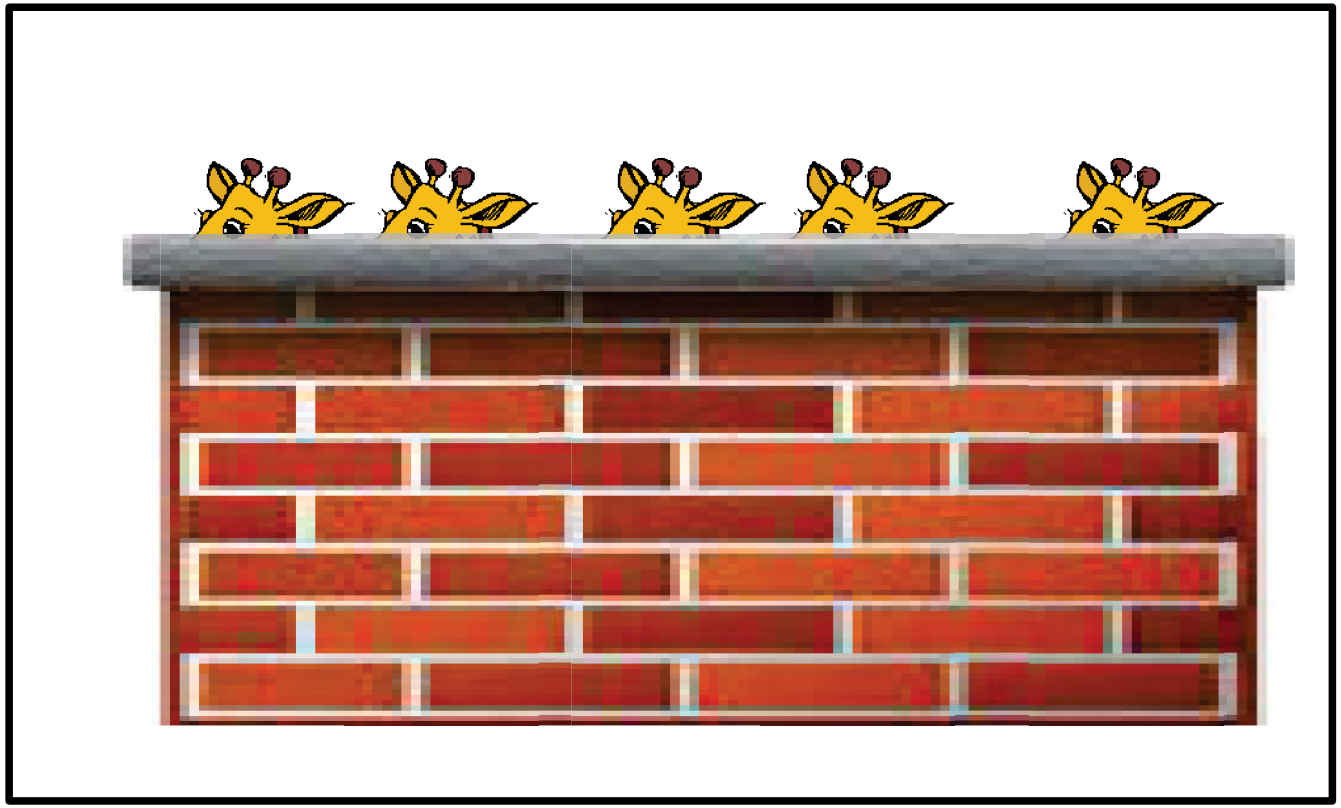

Combien de girafes sont cachées derrière le mur ?

Déduire une quantité à partir d'un élément donné.

Logique.

C.3

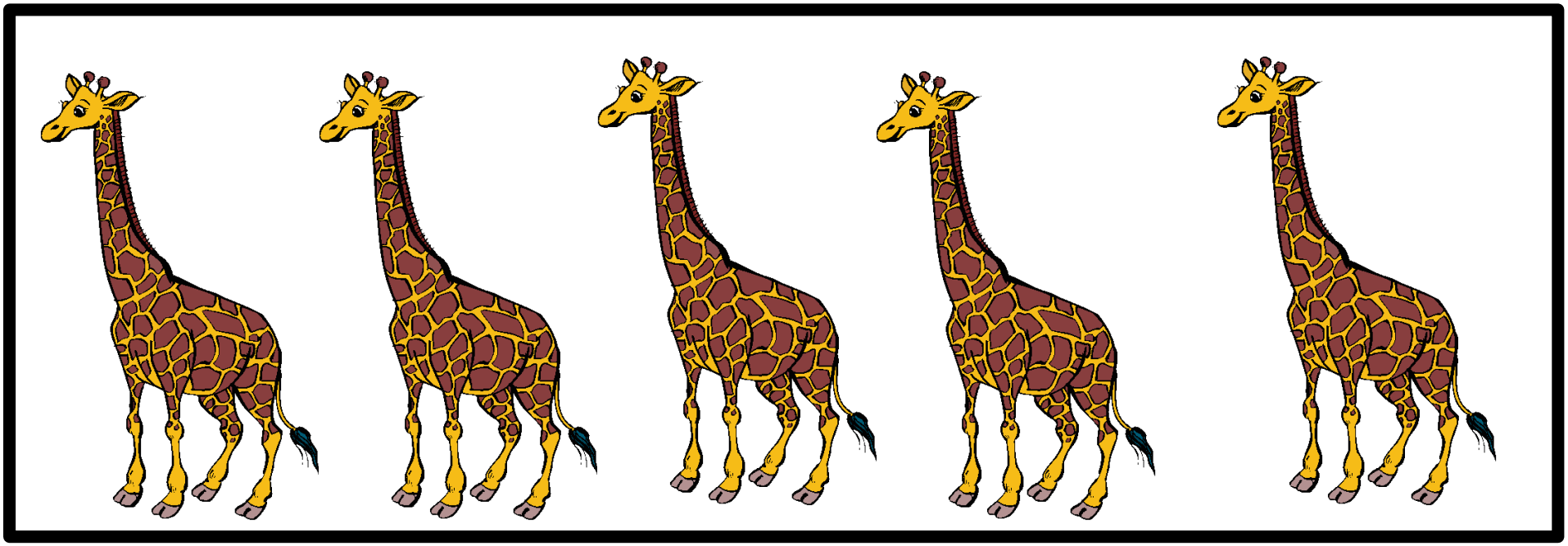

Il y a 5 girafes.

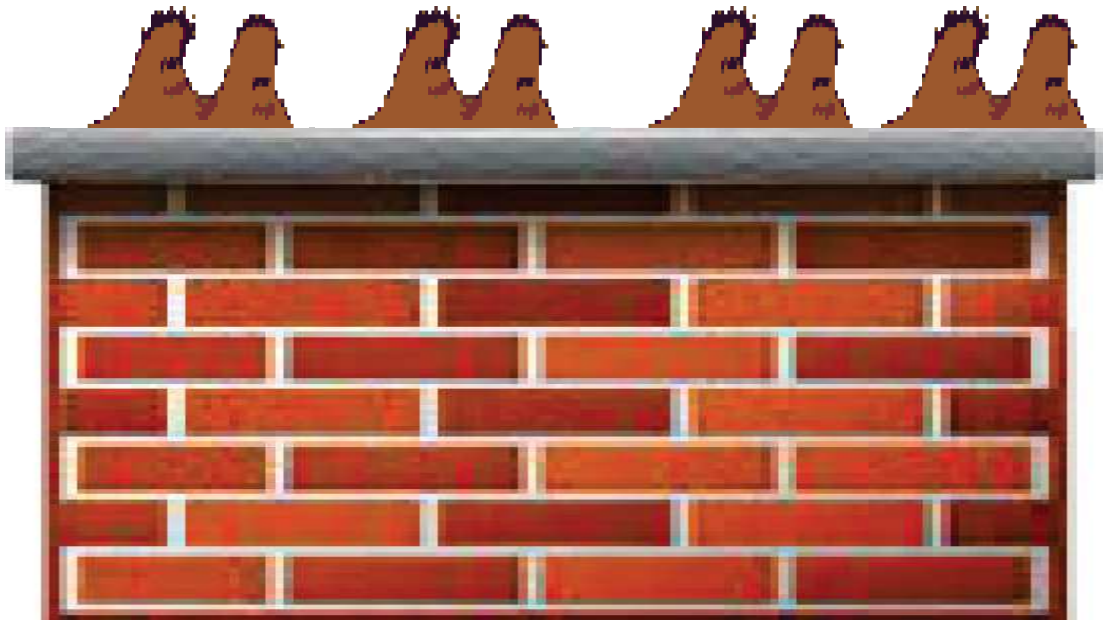

Combien de chameaux sont cachés derrière le mur ?

Déduire une quantité à partir d'un élément donné.

Logique.

C.4

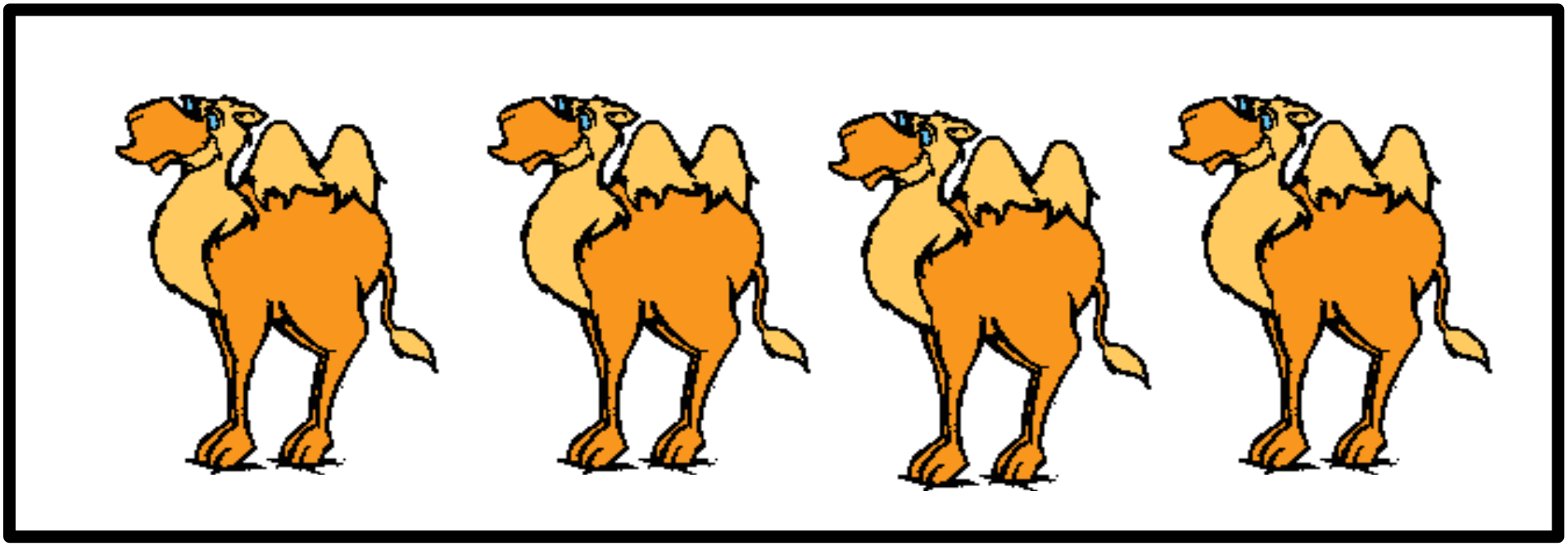

Il y a 4 chameaux.

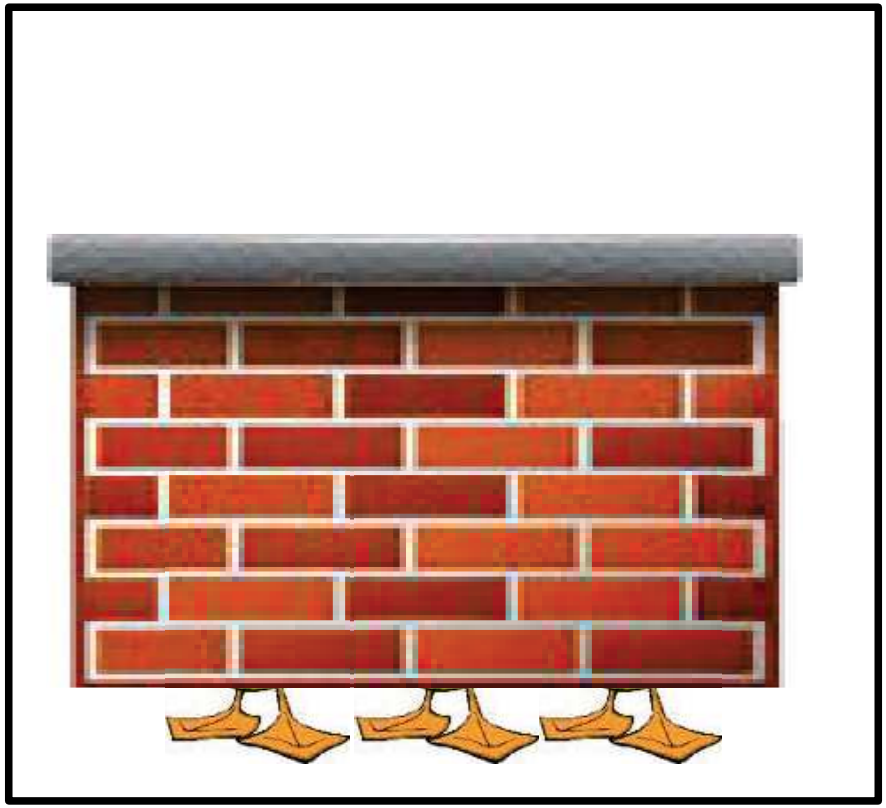

Combien de canards sont cachés derrière le mur ?

Déduire une quantité à partir d'un élément donné.

Logique.

C.5

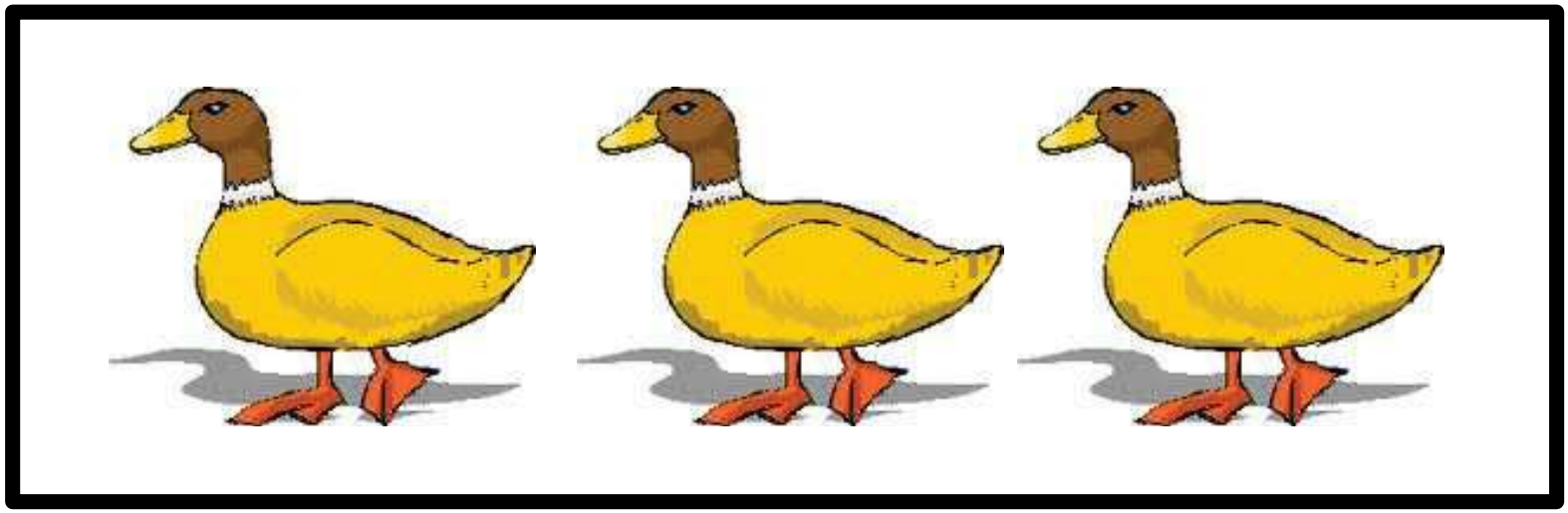

Il y a 3 canards.

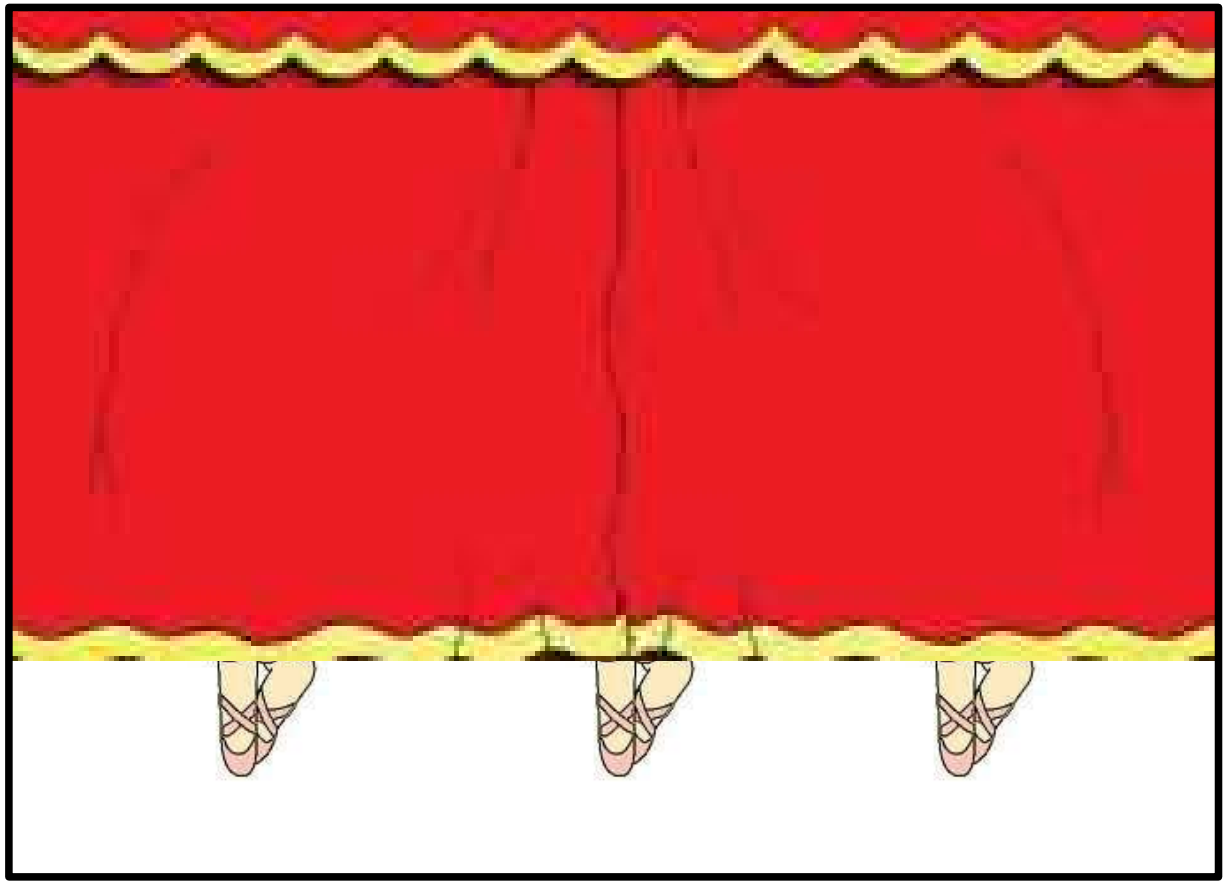

Combien de danseuses sont cachées derrière le rideau ?

Déduire une quantité à partir d'un élément donné.

Logique.

C.6

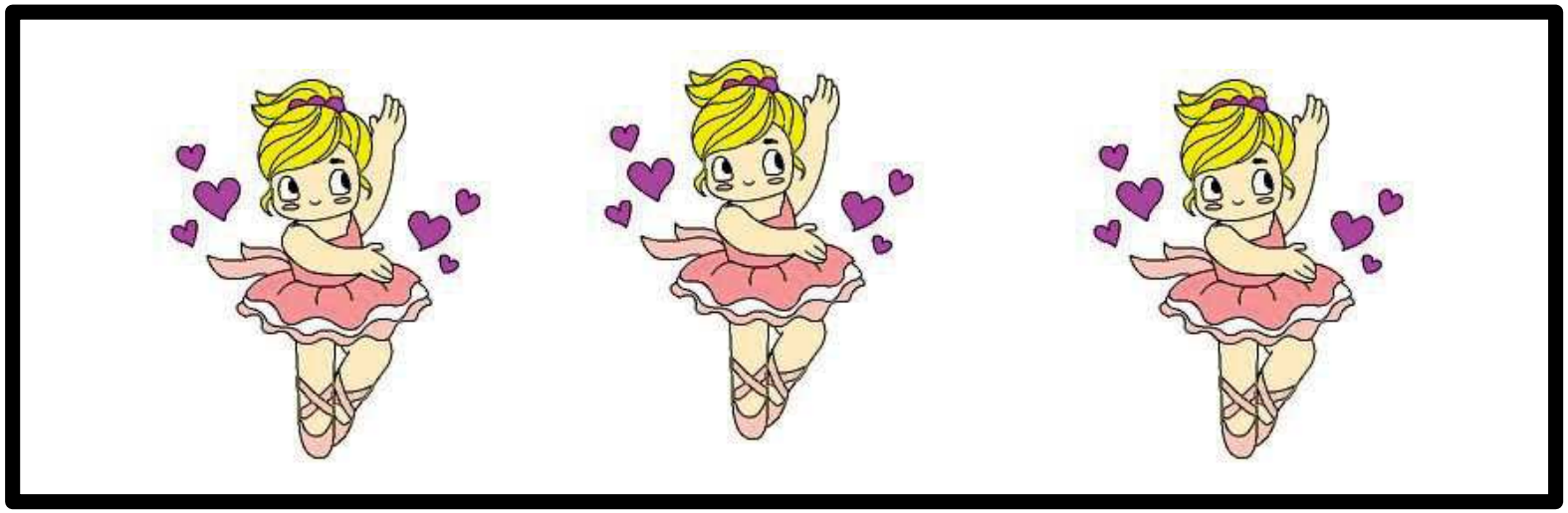

Il y a 3 danseuses.

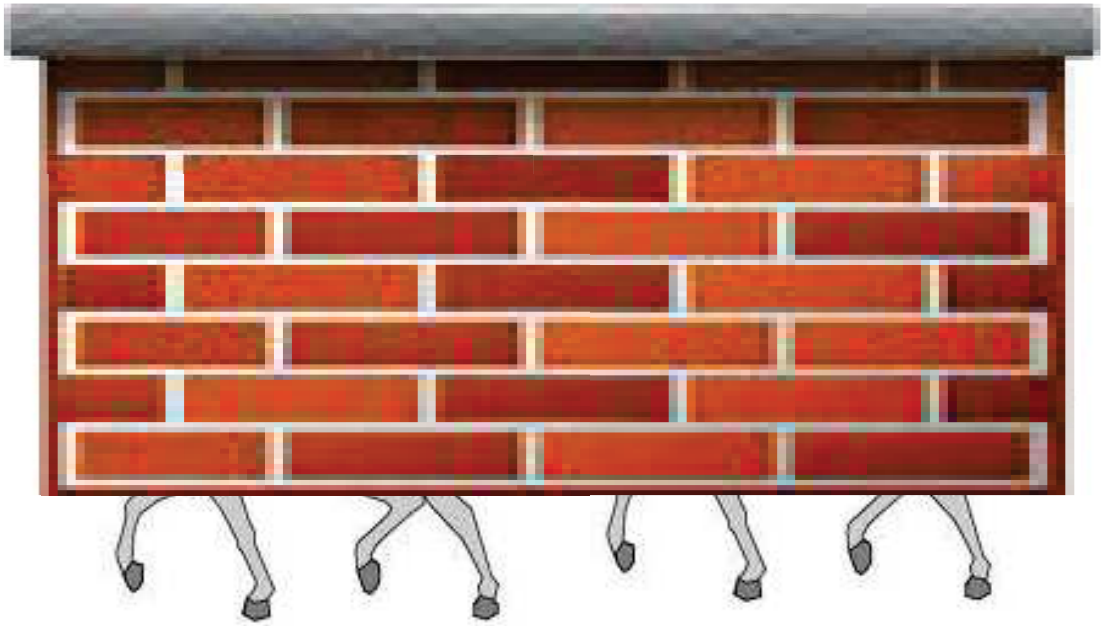

Combien de chevaux sont cachés derrière le mur ?

Déduire une quantité à partir d'un élément donné.

Logique.

C.7

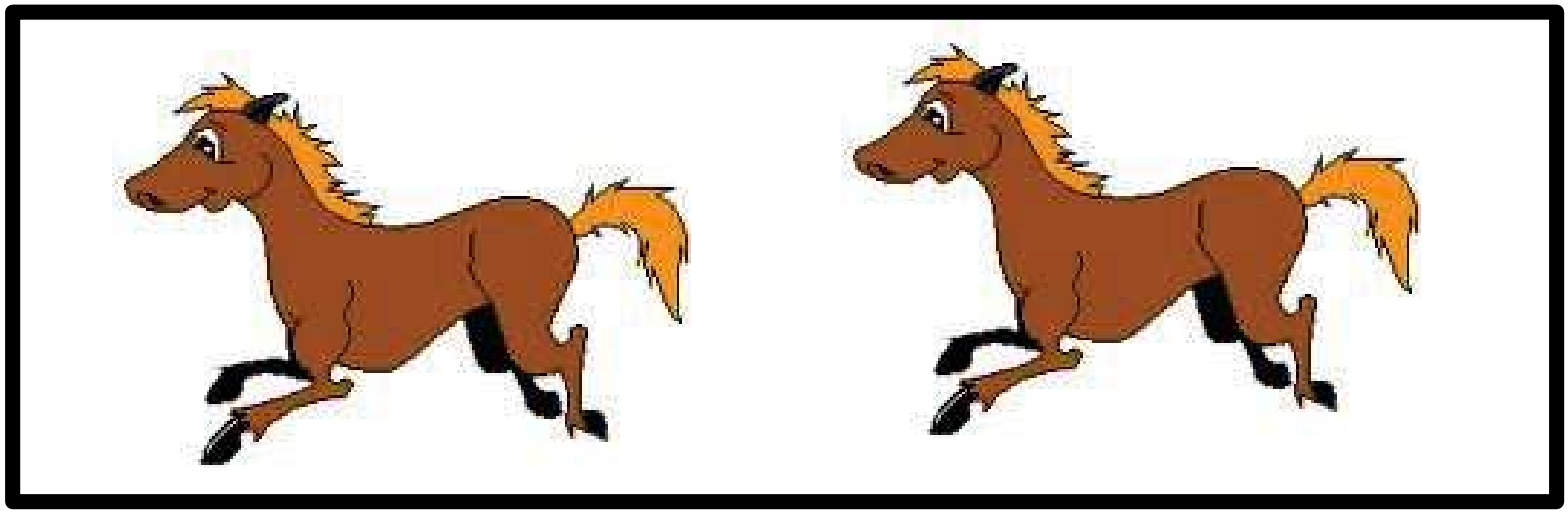

Il y a 2 chevaux.

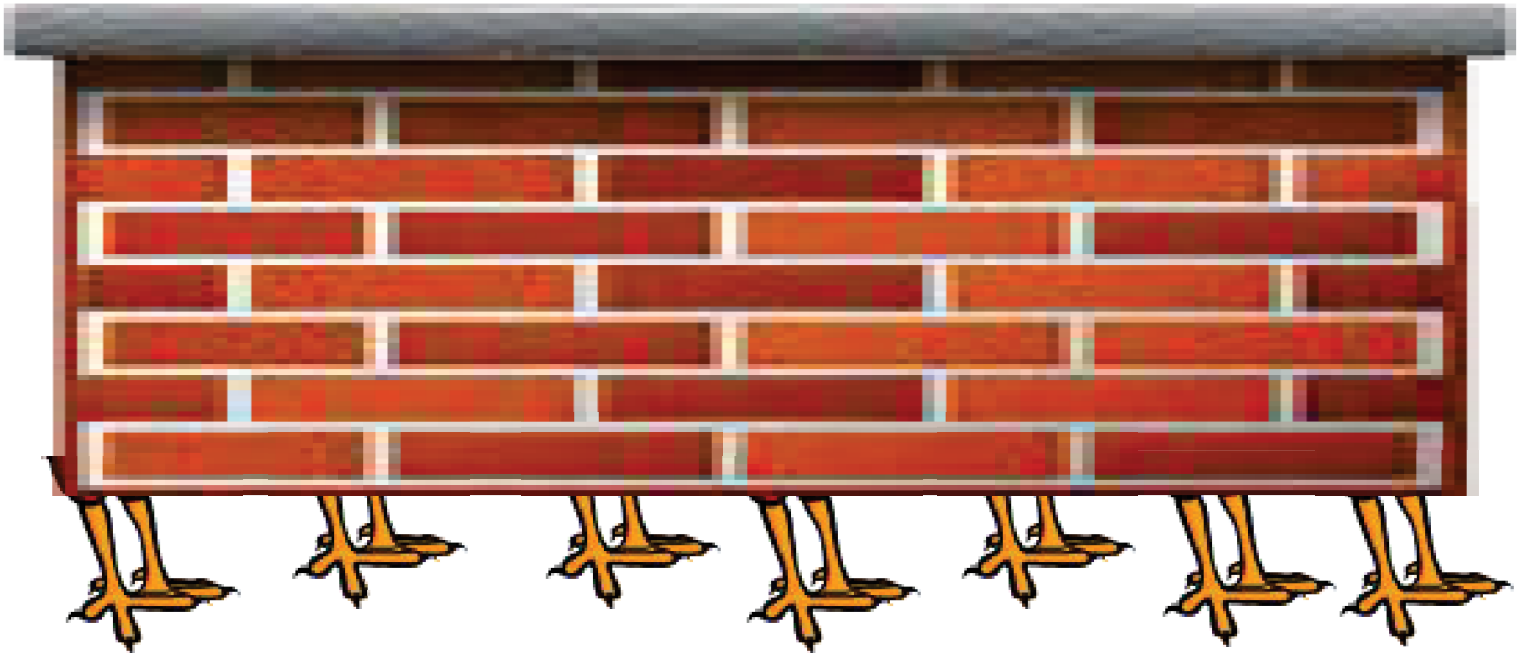

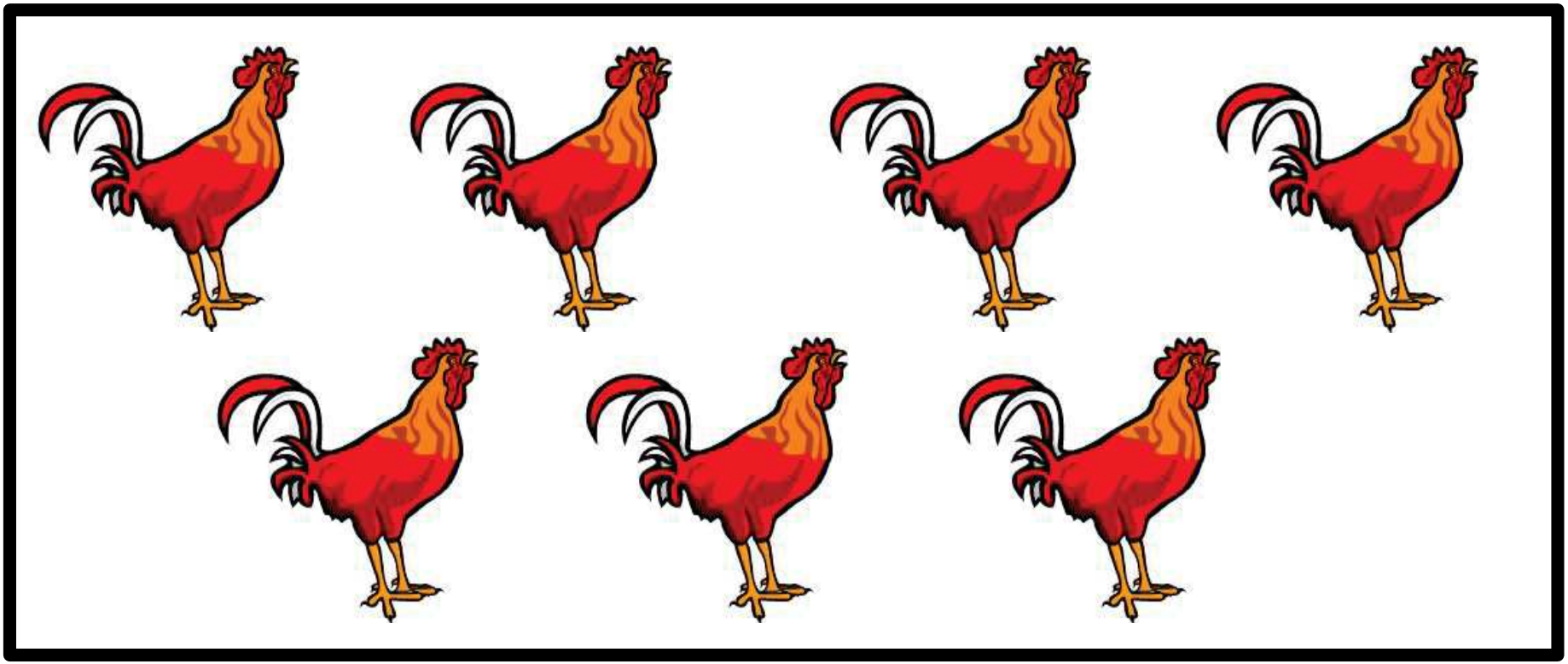

Combien y a-t-il de coqs cachés derrière le mur ?

Déduire une quantité à partir d'un élément donné.

Logique.

C.8

Il y a 7 coqs.